Tokaji Gróf Széchenyi István
Középiskolai Kollégium

Pedagógus neve: Farkas Zoltán

Tantárgy: Csoportfoglalkozás

Csoport: Koll. 4

Téma: Szemteszt

Dátum: 2021.02.22

Forrás: https://www.joy.hu/latas-teszt-szem-szamok-szinek-101921

Sziasztok!

Az alábbi képekkel mindenki letesztelheti színtévesztő illetve térlátó képességét.

Írjátok meg a válaszokat a Messenger vagy a Kréta DKT platformon.

1.

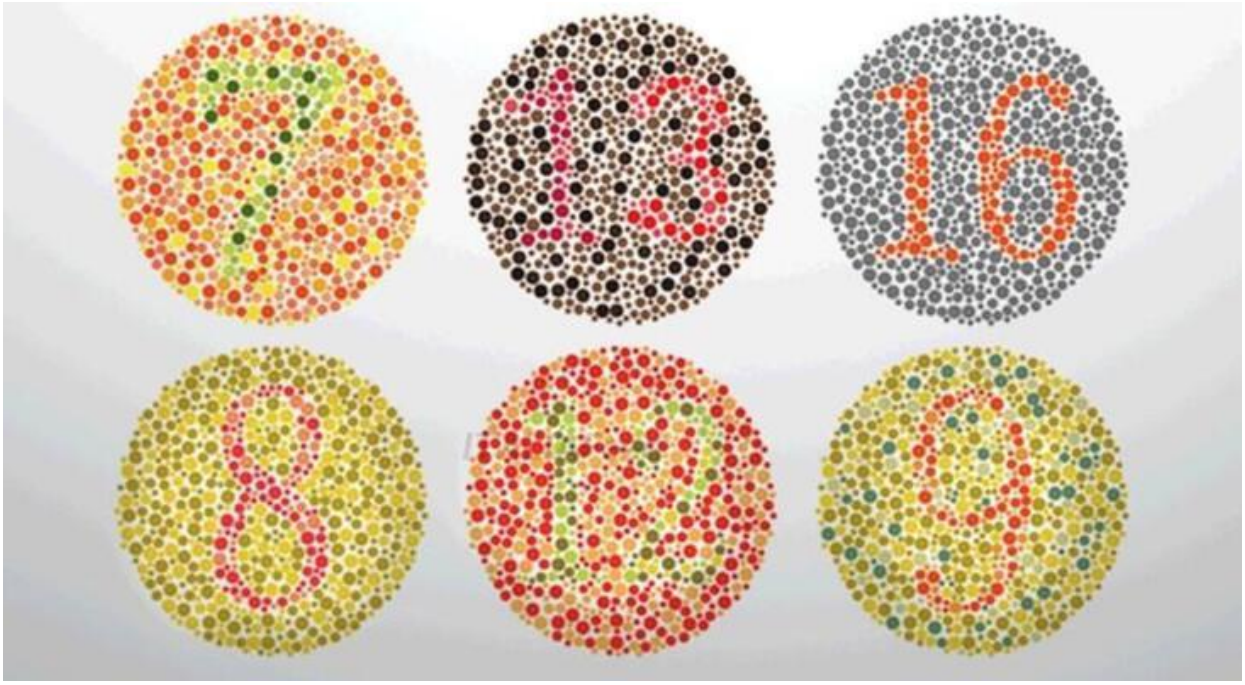

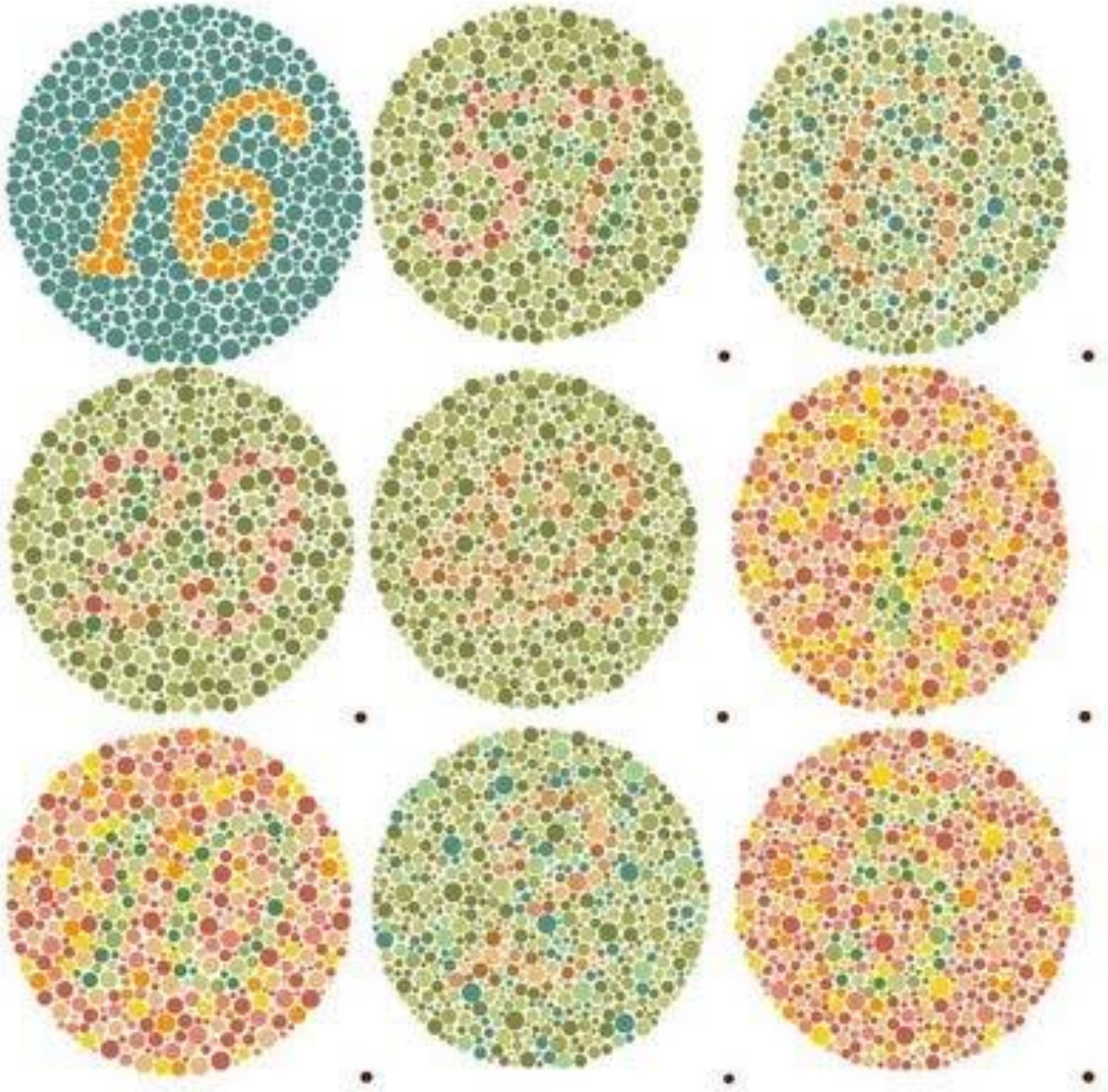

Sorold fel a körökben elrejtett színes számokat:

Tokaji Gróf Széchenyi István
Középiskolai Kollégium

2.

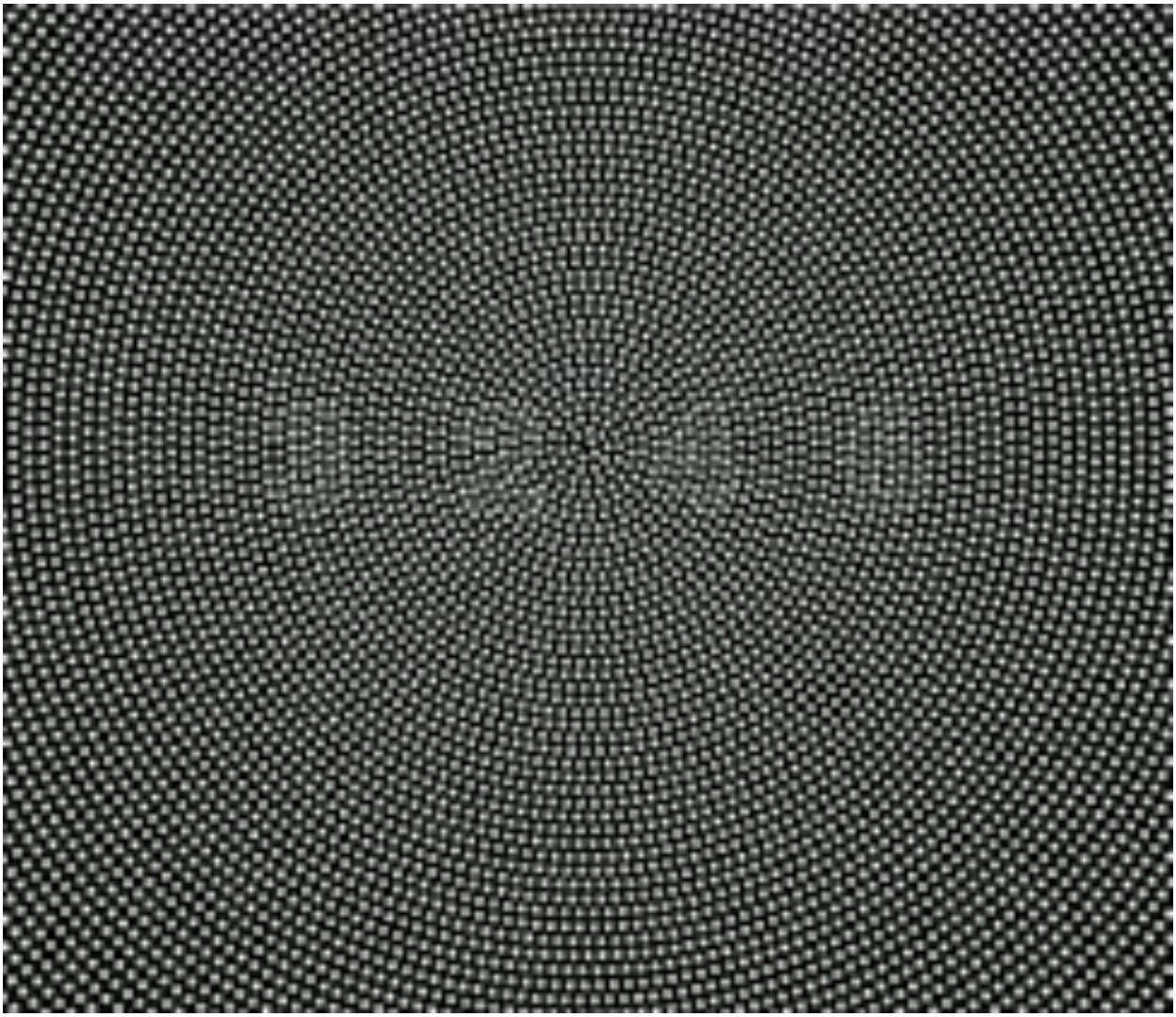

Milyen számsor látható a képen?

3.

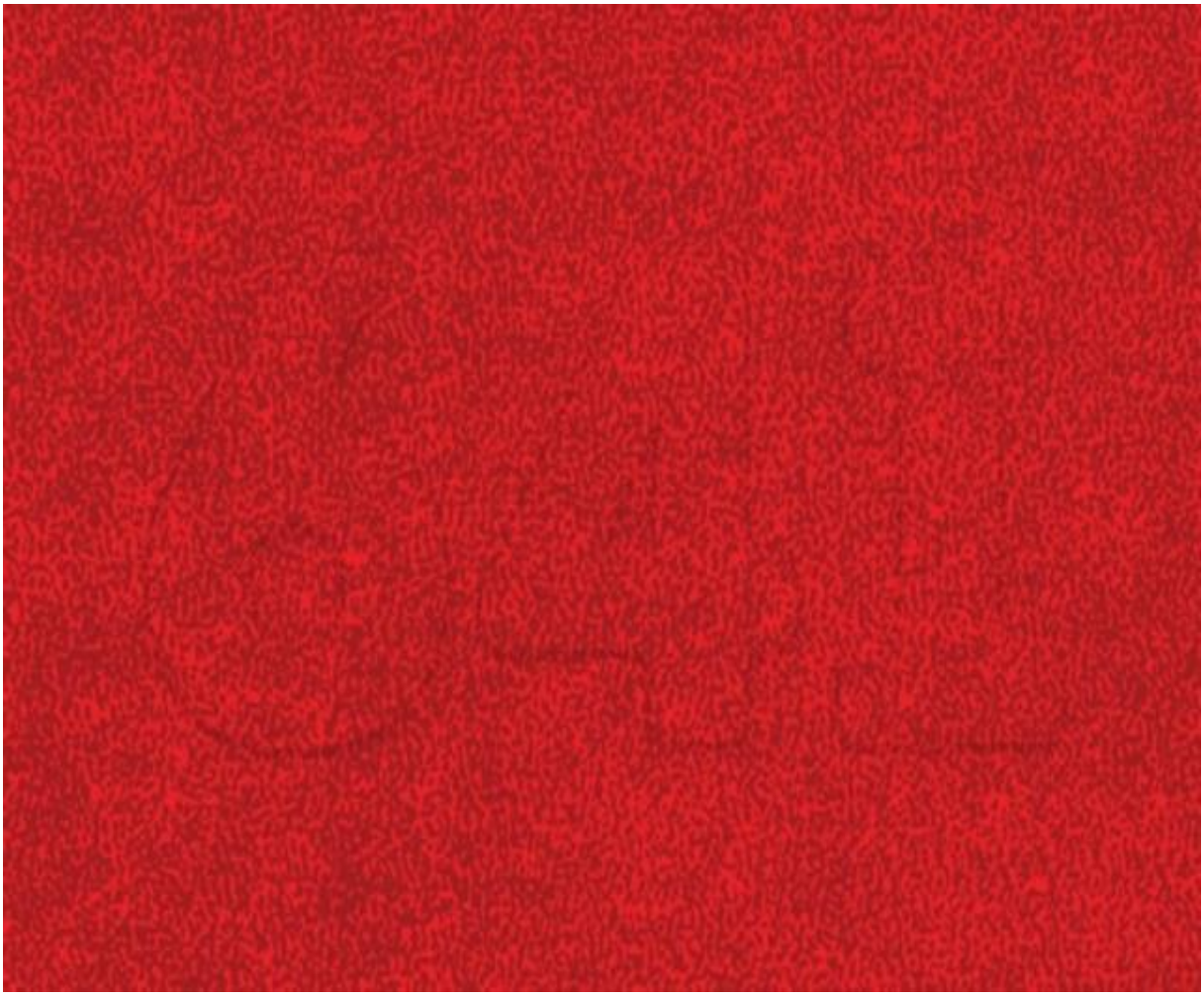

Mi van elrejtve a következő fotón?

Farkas Zoltán

Nevelőtanár